2018 建设银行秋招模拟试题

考试说明：

1、考试时间　分钟。考试内容为英语、行测和综合知识等。

2、题型为单选题、多选题。

3、请在题本规定位置填写姓名和准考证号。

4、考试结束考生不能将题本带出考场。

第一部分 英语

Reading Comprehension

Directions:

Read the following three texts. Answer the questions below each text by choosing A, B, C or D. Mark your answers.

Passage 1

Could the bad old days of economic decline be about to return? Since OPEC agreed to supply-cuts in March, the price of crude oil has jumped to almost $26 a barrel, up from less than $10 last December. This near-tripling of oil prices calls up scary memories of the 1973 oil shock, when prices quadrupled, and 1979-1980, when they also almost tripled. Both previous shocks resulted in double-digit inflation and global economic decline. So where are the headlines warning of gloom and doom this time?

The oil price was given another push up this week when Iraq suspended oil exports. Strengthening economic growth, at the same time as winter grips the northern hemisphere, could push the price higher still in the short term.

Yet there are good reasons to expect the economic consequences now to be less severe than in the 1970s. In most countries the cost of crude oil now accounts for a smaller share of the price of petrol than it did in the 1970s. In Europe, taxes account for up to four-fifths of the retail price, so even quite big changes in the price of crude have a more muted effect on pump prices than in the past.

Rich economies are also less dependent on oil than they were, and so less sensitive to swings in the oil price. Energy conservation, a shift to other fuels and a decline in the importance of heavy, energy-intensive industries have reduced oil consumption. Software, consultancy and mobile telephones use far less oil than steel or car production. For each dollar of GDP (in constant prices) rich economies now use nearly 50% less oil than in 1973. The OECD estimates in its latest Economic Outlook that, if oil prices averaged $22 a barrel for a full year, compared with $13 in

1998, this would increase the oil import bill in rich economies by only 0.25-0.5% of GDP. That is less than one-quarter of the income loss in 1974 or 1980. On the other hand, oil-importing emerging economies—to which heavy industry has shifted—have become more energy-intensive, and so could be more seriously squeezed.

One more reason not to lose sleep over the rise in oil prices is that, unlike the rises in the 1970s, it has not occurred against the background of general commodity-price inflation and global excess demand. A sizable portion of the world is only just emerging from economic decline. The Economist's commodity price index is broadly unchanging from a year ago. In 1973 commodity prices jumped by 70%, and in 1979 by almost 30%.

1. The main reason for the latest rise of oil price is （　　）.

A. global inflation.

B. reduction in supply.

C. fast growth in economy.

D. Iraq's suspension of exports.

2. It can be inferred from the text that the retail price of petrol will go up dramatically if （　　）.

A. price of crude rises.

B. commodity prices rise.

C. consumption rises.

D. oil taxes rise.

3. The estimates in Economic Outlook show that in rich countries （　　）.

A. heavy industry becomes more energy-intensive.

B. income loss mainly results from fluctuating crude oil prices.

C. manufacturing industry has been seriously squeezed.

D. oil price changes have no significant impact on GDP.

4. We can draw a conclusion from the text that （　　）.

A. oil-price shocks are less shocking now.

B. inflation seems irrelevant to oil-price shocks.

C. energy conservation can keep down the oil prices.

D. the price rise of crude leads to the shrinking of heavy industry.

5. From the text we can see that the writer seems （　　）.

A. optimistic.

B. sensitive.

C. gloomy.

D. scared.

Passage 2

In recent years, railroads have been combining with each other, merging into supersystems, causing heightened concerns about monopoly. As recently as 1995, the top four railroads accounted for under 70 percent of the total ton-miles moved by rails. Next year, after a series of

mergers is completed, just four railroads will control well over 90 percent of all the freight moved by major rail carriers.

Supporters of the new supersystems argue that these mergers will allow for substantial cost reductions and better coordinated service. Any threat of monopoly, they argue, is removed by fierce competition from trucks. But many shippers complain that for heavy bulk commodities traveling long distances, such as coal, chemicals, and grain, trucking is too costly and the railroads therefore have them by the throat.

The vast consolidation within the rail industry means that most shippers are served by only one rail company. Railroads typically charge such "captive" shippers 20 to 30 percent more than they do when another railroad is competing for the business. Shippers who feel they are being overcharged have the right to appeal to the federal government's Surface Transportation Board for rate relief, but the process is expensive, time consuming, and will work only in truly extreme cases.

Railroads justify rate discrimination against captive shippers on the grounds that in the long run it reduces everyone's cost. If railroads charged all customers the same average rate, they argue, shippers who have the option of switching to trucks or other forms of transportation would do so, leaving remaining customers to shoulder the cost of keeping up the line. It's theory to which many economists subscribe, but in practice it often leaves railroads in the position of determining which companies will flourish and which will fail. "Do we really want railroads to be the arbiters of who wins and who loses in the marketplace?" asks Martin Bercovici, a Washington lawyer who frequently represents shipper.

Many captive shippers also worry they will soon be hit with a round of huge rate increases. The railroad industry as a whole, despite its brightening fortuning fortunes, still does not earn enough to cover the cost of the capital it must invest to keep up with its surging traffic. Yet railroads continue to borrow billions to acquire one another, with Wall Street cheering them on. Consider the $10.2 billion bid by Norfolk Southern and CSX to acquire Conrail this year. Conrail's net railway operating income in 1996 was just $427 million, less than half of the carrying costs of the transaction. Who's going to pay for the rest of the bill? Many captive shippers fear that they will, as Norfolk Southern and CSX increase their grip on the market.

6. According to those who support mergers, railway monopoly is unlikely because（　　）.

A. cost reduction is based on competition.

B. services call for cross-trade coordination.

C. outside competitors will continue to exist.

D. shippers will have the railway by the throat.

7. What is many captive shippers' attitude towards the consolidation in the rail industry?

A. Indifferent.

B. Supportive.

C. Indignant.

D. Apprehensive.

8. It can be inferred from paragraph 3 that （　　）.

A. shippers will be charged less without a rival railroad.

B. there will soon be only one railroad company nationwide.

C. overcharged shippers are unlikely to appeal for rate relief.

D. a government board ensures fair play in railway business.

9. The word “arbiters”(line 6,paragraph 4)most probably refers to those （　　）.

A. who work as coordinators.

B. who function as judges.

C. who supervise transactions.

D. who determine the price.

10. According to the text, the cost increase in the rail industry is mainly caused by （　　）.

A. the continuing acquisition.

B. the growing traffic.

C. the cheering Wall Street.

D. the shrinking market.

Passage 3

Since the dawn of human ingenuity, people have devised ever more cunning tools to cope with work that is dangerous, boring, burdensome, or just plain nasty. That compulsion has resulted in robotics—the science of conferring various human capabilities on machines. And if scientists have yet to create the mechanical version of science fiction, they have begun to come close.

As a result, the modern world is increasingly populated by intelligent gizmos whose presence we barely notice but whose universal existence has removed much human labor. Our factories hum to the rhythm of robot assembly arms. Our banking is done at automated teller terminals that thank us with mechanical politeness for the transaction. Our subway trains are controlled by tireless robot-drivers. And thanks to the continual miniaturization of electronics and micro-mechanics, there are already robot systems that can perform some kinds of brain and bone surgery with submillimeter accuracy—far greater precision than highly skilled physicians can achieve with their hands alone.

But if robots are to reach the next stage of laborsaving utility, they will have to operate with less human supervision and be able to make at least a few decisions for themselves—goals that pose a real challenge. “While we know how to tell a robot to handle a specific error," says Dave Lavery, manager of a robotics program at NASA, “we can't yet give a robot enough ‘common sense’ to reliably interact with a dynamic world.”

Indeed the quest for true artificial intelligence has produced very mixed results. Despite a spell of initial optimism in the 1960s and 1970s when it appeared that transistor circuits and microprocessors might be able to copy the action of the human brain by the year 2010, researchers lately have begun to extend that forecast by decades if not centuries.

What they found, in attempting to model thought, is that the human brain's roughly one hundred billion nerve cells are much more talented—and human perception far more complicated—than previously imagined. They have built robots that can recognize the error of a machine panel by a fraction of a millimeter in a controlled factory environment. But the human mind can glimpse a rapidly changing scene and immediately disregard the 98 percent that is irrelevant, instantaneously focusing on the monkey at the side of a winding forest road or the single suspicious face in a big crowd. The most advanced computer systems on Earth can't approach that kind of ability, and neuroscientists still don't know quite how we do it.

11. Human ingenuity was initially demonstrated in （　　）.

A. the use of machines to produce science fiction.

B. the wide use of machines in manufacturing industry.

C. the invention of tools for difficult and dangerous work.

D. the elite's cunning tackling of dangerous and boring work.

12. The word "gizmos" (line 1, paragraph 2) most probably means （　　）.

A. programs

B. experts

C. devices

D. creatures

13. According to the text, what is beyond man's ability now is to design a robot that can （　　）.

A. fulfill delicate tasks like performing brain surgery.

B. interact with human beings verbally.

C. have a little common sense.

D. respond independently to a changing world.

14. Besides reducing human labor, robots can also （　　）.

A. make a few decisions for themselves.

B. deal with some errors with human intervention.

C. improve factory environments.

D. cultivate human creativity.

15. The author uses the example of a monkey to argue that robots are （　　）.

A. expected to copy human brain in internal structure.

B. able to perceive abnormalities immediately.

C. far less able than human brain in focusing on relevant information.

D. best used in a controlled environment.

第二部分 行政能力测试

16.

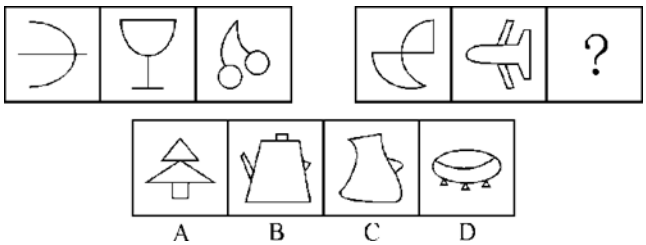

从所给四个选项中，选择最合适的一个填入问号处，使之呈现一定规律性：（　　）。

华图教育

17.

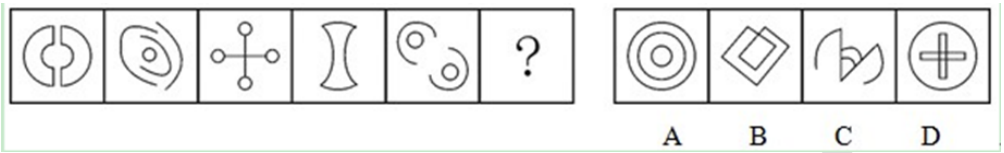

从所给四个选项中，选择最合适的一个填入问号处，使之呈现一定规律性：（　　）。

18.

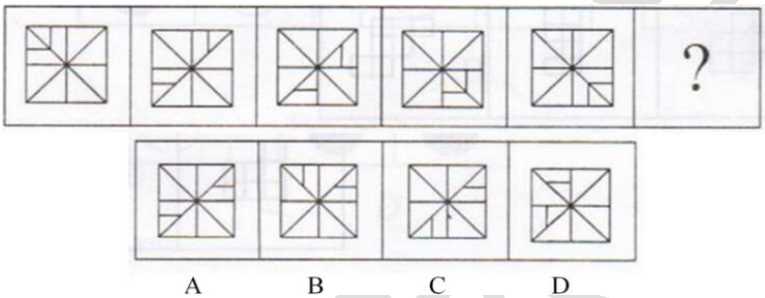

从所给四个选项中，选择最合适的一个填入问号处，使之呈现一定规律性：（　　）。

19.

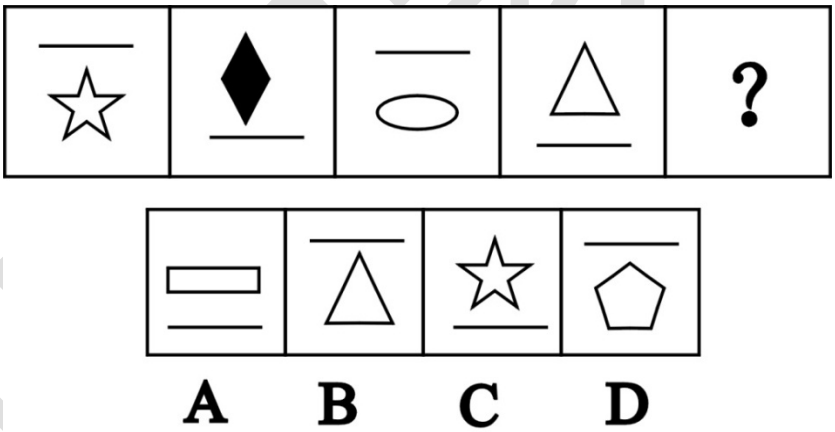

从所给四个选项中，选择最合适的一个填入问号处，使之呈现一定规律性：（　　）。

20.

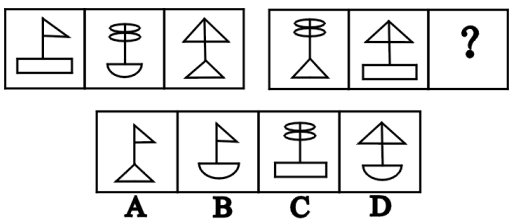

从所给四个选项中，选择最合适的一个填入问号处，使之呈现一定规律性：（　　）。

21. 经济赤字：收入：开支

A.债务纠纷：还钱：借钱

B.优胜劣汰：适应：淘汰

C.销售利润：进价：售价

D.背信弃义：诺言：谎言

22. 行政不作为是行政机关对于公民、法人和其他组织的符合条件的申请依法应该实施的某种行为或履行某种法定职责却无正当理由拒绝履行或拖延履行的行政违法行为。根据上述定义，下列选项中行政机关行为不属于行政不作为的是（　　）。

A.王某要求所在地交通局告知有关汽车养路费收费标准，三个月未答复

B.陈某在某市建设局工作多年，符合职称评定申清，申请职称评定被拒绝

C.林某投诉某市医药公司贩卖假药，某市药监局以不属于主管范围而拒绝

D.何某因制止违章建筑施工被打伤，公安机关以违章建筑无权处理不理睬

23. 聚众哄抢罪是指以非法占有为目的，聚众哄抢公私财物，数额较大或者有其他严重情节的行为。下列不属于定罪要素的一项是（　　）。

A.主观目的是占有公私财物

B.客观行为表现为聚众哄抢公私财物

C.必须是抢夺金银珠宝或首饰

D.必须数额较大

24. 符号是人们共同约定来指称一定对象的标志物，它可以包括以任何形式通过感觉来显示意义的全部现象，在这些现象中某种可以感觉的东西就是对象及其意义的体现者。

根据上述定义，下列选项属于符号的是（　　）。

A.中医诊断时所观察的舌苔

B.野外行路时人所使用的指南针

C.十字路口指示用的红绿灯

D.搜救犬救人时所闻的人体气味

25. 产品责任是指产品有缺陷，存在可能危及人身、财产安全的危险，造成产品的消费者、使用者或才其他第三者人身或其他直接财产损失后，缺陷产品的生产者、销售者应当承担的特殊的侵权法律责任。

根据上述定义，下列受害人可因产品责任要求侵权损害赔偿的是：（　　）。

A.甲购买了一辆新车，一次与朋友王某驾车外出时，汽车因电路质量问题发生自燃，致使王某被烧伤

B.乙购买了一件大衣，大衣上没有洗涤标志和成分说明，营业员也未告知应如何洗涤。大衣水洗后严重缩水

C.丙购买了一部新手机，一次因质量问题自动关机，无法开启，致使丙漏接了客户的电话，损失了一笔大额订单

D.丁的电视机使用了 20 年，图象不清晰时拍打几下就好了。一次丁在拍打电视机时，电视机发生爆炸，将丁炸伤，后经检验发现是显像管老化造成的

26. 有甲、乙、丙、丁四人，如果甲炒股，那么乙、丙、丁也都炒股。如果上述断定为真，那么以下哪项一定也为真?

A.如果甲没有炒股，那么乙、丙、丁也没有炒股

B.如果甲没有炒股，那么乙、丙、丁中至少有一人没有炒股

C.如果乙、丙、丁都炒股，那么甲也炒股

D.如果丁没有炒股，那么甲和乙至少有一人没有炒股

27. 俗话说：不入虎穴，焉得虎子。对这句话理解不正确的是（　　）。

A.进了虎穴，就一定能得到虎子

B.只有进虎穴，才可能得到虎子

C.即使进了虎穴，也不一定就能得到虎子

D.要得到虎子，就必须得进虎穴

28. 某慈善基金会收到一名没有署名的捐款，经多方调查得知，是林川、吴飞、郑傅、郭博四人中一人中捐的。但问他们时，林川说，“我没捐”；郑傅说，“是吴飞捐的”；吴飞说，“是郭博捐的”；郭博说，“不是我捐的”。如果四人中只有一人说了真话，则下列哪项为真?

A.林川说真话，是吴飞捐的

B.林川说假话，是林川捐的

C.吴飞说真话，是郭博捐的

D.郑傅说假话，是郑傅捐的

29. 某学校学雷锋小组决定给校园现在的小树浇水，可当他们到了学校之后，发现学校正好有三个学生，而小树也浇过了。甲说，“是乙干的”；乙说，“不是我干的”；丙说，“不是我干的”。这三个人中有两个说了假话，一个说了真话。由此可知，浇树的是（　　）。

A.甲

B.乙

C.丙

D.其他人

30. “马斯特杯 2003 年中国机器人大赛”中的足球正在进行，有三位教授对决赛结果进行预测：

赵教授说：“冠军不是清华大学队，也不是浙江大学队。”

钱教授说：“冠军不是清华大学队，而是中国科技大学队。”

孙教授说：“冠军不是中国科学技术大学队，而是清华大学队。”

比赛结果表明，他们中只有一人的两个判断都对，一人的判断一对一错，另外一人全错了。根据以上情况可以知道，获得冠军的是（　　）。

A.清华大学队

B.中国科学技术大学队

C.浙江大学队

D.北京航空航天大学队

31. 教室对于（　　）相当于实验室对于（　　）。

A.黑板；器皿

B.学习；生产

C.学生；研究员

D.课桌；科研

32. 2010 年某种货物的进口价格是 15 元/公斤，2011 年该货物的进口量增加了一半，进口金额增加了 20%。问 2011 年该货物的进口价格是多少元/公斤?

A.10

B.12

C.18

D.24

33. 三位专家为 10 幅作品投票，每位专家分别都投出了 5 票，并且每幅作品都有专家投票。如果三位专家都投票的作品列为 A 等，两位专家投票的列为 B 等，仅有一位专家投票的作品列为 C 等，则下列说法正确的是（　　）。

A.A 等和 B 等共 6 幅

B.B 等和 C 等共 7 幅

C.A 等最多有 5 幅

D.A 等比 C 等少 5 幅

34. 某市气象局观测发现，今年第一、二季度本市降水量分别比去年同期增加了 11%和 9%，而两个季度降水量分别比去年同期增加 11%和 9%，而两个季度降水量的绝对增量刚好相同。那么今年上半年该市降水量同比增长多少?

A.9.5%

B.10%

C.9.9%

D.10.5%

35. 1，2，6，15，40，104，（　　）

A.273

B.329

C.185

D.225

36. 7，7，9，17，43，（　　）

A.119

B.117

C.123

D.121

37. （　　），-1/4，-3/8，-5/16

A.-1

B.-1/2

C.1/2

D.1

38. 2，7，14，25，38，（　　）

A.54

B.55

C.57

D.58

华图教育

39. -7，-5，-1，5，（　　），23

A.10

B.11

C.13

D.20

40. 某单位组建兴趣小组，每人选择一项参加。羽毛球组人数是乒乓球组人数的 2 倍，足球组人数是篮球组人数的 3 倍，乒乓球组人数的 4 倍与其他 3 个组人数的和相等。则羽毛球组人数等于：（　　）。

A.足球组人数的 1.5 倍

B.篮球组人数的 3 倍

C.足球组人数与篮球组人数之和

D.乒乓球组人数与足球组人数之和

41. 某新建小区计划在小区主干道两侧种植银杏树和梧桐树绿化环境。一侧每隔 3 棵银杏树种 1 棵梧桐树，另一侧每隔 4 棵梧桐树种 1 棵银杏树，最终两侧各栽种 35 棵树。问最多栽种了多少棵银杏树?

A.33

B.34

C.36

D.37

42. 20 人乘飞机从甲市前往乙市，总费用为 27000 元。每张机票的全价票单价为 2000 元，除全价票之外，该班飞机还有九折票和五折票两种选择。每位旅客的机票总费用除机票价格之外，还包括 170 元的税费。则购买九折票的乘客与购买全价票的乘客人数相比：（　　）。

A.两者一样多

B.买九折票的多 1 人

C.买全价票的多 2 人

D.买九折票的多 4 人

43.

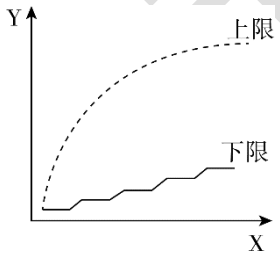

某集团三个分公司共同举行技能大赛，其中成绩靠前的 X 人获奖。如获奖人数最多的分公司获奖的人数为 Y，问以下哪个图形能反映 Y 的上、下限分别与 X 的关系?

A.

华图教育

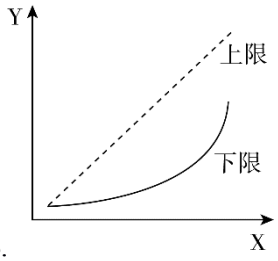

B.

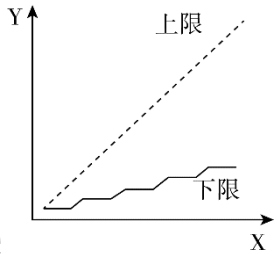

C.

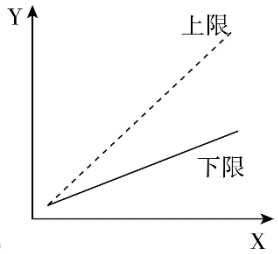

D.

44. 某浇水装置可根据天气阴晴调节浇水量，晴天浇水量为阴雨天的 2.5 倍。灌满该装置的水箱后，在连续晴天的情况下可为植物自动浇水 18 天。小李 6 月 1 日 0：00 灌满水箱后，7 月 1 日 0：00 正好用完。问 6 月有多少个阴雨天?

A.10

B.16

C.18

D.20

45. 为加强机关文化建设，某市直机关在系统内举办演讲比赛，3 个部门分别派出 3、2、4 名选手参加比赛，要求每个部门的参赛选手比赛顺序必须相连，问不同参赛顺序的种数在以下哪个范围之内?

A.大于 20000

B.5001~20000

C.1000~5000

D.小于 1000

46. 某集团有 A 和 B 两个公司，A 公司全年的销售任务是 B 公司的 1.2 倍。前三季度 B 公司的销售业绩是 A 公司的 1.2 倍，如果照前三季度的平均销售业绩，B 公司到年底正好能完成销售任务。问如果 A 公司希望完成全年的销售任务，第四季度的销售业绩需要达到前三季度平均销售业绩的多少倍?

A.1.44

B.2.76

华图教育

C.2.4

D.3.88

47. 李主任在早上 8 点 30 分上班之后参加了一个会议，会议开始时发现其手表的时针和分针呈 120 度角，而上午会议结束时发现手表的时针和分针呈 180 度角。问在该会议举行的过程中，李主任的手表时针与分针呈 90 度角的情况最多可能出现几次?

A.4

B.5

C.6

D.7

48. 有 300 名求职者参加高端人才专场招聘会，其中软件设计类、市场营销类、财务管理类和人力资源管理类分别有 100、80、70 和 50 人。问至少有多少人找到工作，才能保证一定有 70 名找到工作的人专业相同?

A.71

B.119

C.258

D.277

49. 公众层面的现象与专业层面的表现，看似相距甚远，实则紧密相连。不从事专业研究的社会公众固然不会参与科学技术前沿的创新，但实际上，公众素养是科技发展的土壤。离开了这个群众基础，即使我们凭借少数科技精英的努力能够实现“上天入地”，也很难持续不断地推动创新，真正迈入创新型国家的行列。

这段文字的核心观点是（　　）。

A.提高全民科学素质势在必行

B.科技发展是公民科学素养的“软实力”

C.中国公民的科学素养亟待提高

D.科技的发展依赖于公众素养的同步提高

50. 国家提高个税起征点，本意是照顾弱势群体，而其他公共政策如果以未缴纳税为由损害弱势群体的正当利益，不仅会使税收区别对待政策失去本来的意义，还会形成更大的社会不公。因此，国家一方面应该提高起征点以保护低收入群体的正当利益，另一方面需要大力更新观念，把税收作为公民的一种奉献而不是一种交换条件。只有这样，照顾绝大多数低收入群体的税收政策才会起到真正作用。

这段文字意在表明（　　）。

A.如果以税收扣缴情况作为区别对待人群的先决条件，就会使弱势群体失去更多权益

B.个人所得税政策提高起征点后，容易形成更大的社会不公

C.当国家的税收政策与社会公平机制有所脱节时，就会引起社会的敏感反应

D.个税政策的调整不应仅限于要提高起征点，还有许多问题需要完善

51. 哲学家说，幸福是一种感觉，上午和下午感受都不一样。很多时候，也需要自我调试和社会调整。沿着这种思路，哲学家赵汀阳就认为，现代消费主义的宣传（比如消费广告刺激了大家的无限欲望），造就了“难以满足”的欲望。另一些心理学者说，很多幸福感就流失在

“对比”之中，就如调查所验证的，收入分配是否“公平合理”成了影响幸福的重要因素——而不是收入是否“充足”。

这段文字表达的主要意思是（　　）。

A.幸福的感觉因人而异，需要个人自我调适

B.幸福是一种心理感觉，调节好自己的心态有利于获得幸福感

C.要想获得幸福，首先要降低自己的期望

D.哲学家和心理学家对幸福有着不同的理解

52. 随着市场经济潮流的冲击和社会不良风气的影响，有些人开始注重名和利，而学术则变成了谋取名利的工具。为了能够尽早地脱颖而出，有些学人甚至完全放弃学术之追求真理性认识的本然功能，将学术批判变成自我彰显的“噱头”，于是，专批名人、伟人，借助媒体虚造声势，以致钻进为批判而批判的死胡同。不难想象，当这种现象泛化为普遍之时，必将是学术死亡之日。

这段文字意在表明（　　）。

A.当学术批判发展为普遍之时，将是学术死亡之日

B.学术批判会被别有用心的人利用，转而演变成政治斗争的工具

C.只有经过全面调查和研究，才能使批判真正做到“有的放矢”

D.唯有坚持真理取向的学术批判才能真正促进学术的繁荣

53. 目前正在向世界各地全面拓展的汉语国际推广活动，必须将海外华人族群文化的现状考虑在内，以全面促进汉语国际推广，弘扬中华文化来发展软实力是一回事，支持海外华人文化从中华文化的母体脱胎而出，成为当地社会的族群文化又是另一回事。如果以前者来取代后者，就会混淆华人学习母语与学习一种外国语的界限，混淆配合海外华人构建自己的族群文化与弘扬中华文化的界限，对维护和发展华人与中国的政策关系是不利的。

这段文字强调的是（　　）。

A.应注意维护和发展海外华人与中国的正常关系

B.发展中华文化软实力应与支持海外华人族群文化齐头并进

C.海外华人文化应与中华文化巧妙融合，同时保有自身的特色

D.汉语国际推广活动的前提之一是支持海外华人构建自己的族群文化

54. 由于竞选活动需要雇用工作人员、制作竞选标语和招贴画、布置演讲场地、发布广播和电视广告等，因此花费高昂，这是近代民主政治的普遍现象。而在美国，总统选举从党内初选到两党全国代表大会再到最后投票历时至少一年，选举费用更是_____。

填入划横线部分最恰当的一项是（　　）。

A.事随境迁

B.水涨船高

C.居高不下

D.居高临下

55. 在职称评审过程中，各级评审组织几乎无法看到申报人的艺术实践能力，只能看到表格栏目里的论文和项目。在唯论文是重的标准下，音乐理论的教师还能体现一些真才实学，而表演艺术的教师则只能扬短避长、_____。

填入划横线部分最恰当的一项是（　　）。

A.滥竽充数

B.削足适履

C.委曲求全

D.弄虚作假

56. 国家助学贷款，是解决贫困家庭学生入学难的重要_____之一，是贫困家庭学生享受平等教育的重要_____。

填入划横线部分最恰当的一项是（　　）。

A.措施　条件

B.政策　保障

C.途径　体现

D.途径　保障

57. 那么国产电影市场需不需要职业导演？这是_____的。一个健康的市场，应该以职业导演打底，非职业导演_____。今年非职业导演崛起，说到底是电影市场在用一种艺高胆大的方式洗牌。

填入划横线部分最恰当的一项是（　　）。

A.见仁见智　登堂入室

B.显而易见　精益求精

C.毋庸置疑　锦上添花

D.毋庸置疑　雪中送碳

58. 餐厅经理表示，五一期间，到后海游玩的市民和外地游客挺多。昨天餐厅从 11 点开始就一直处于“客满”状态，前来购买外卖的市民更是_____，这让店里每天下午都难以打烊，出现了就餐人群从午饭时间一直_____到晚饭时间的火爆场面。

填入划横线部分最恰当的一项是（　　）。

A.川流不息　继续

B.源源不断　连续

C.络绎不绝　延续

D.连绵不断　陆续

59. 中华民族在漫长的历史发展进程中，形成了_____的民族文化。这些节日久经沧桑传延至今，不仅有着群众_____的娱乐形式、丰富多彩的民俗文化，而且蕴藏着历代民众共同的理想和精神追求、_____着中华民族的民族精神和思想精华。

填入划横线部分最恰当的一项是（　　）。

A.丰富多彩　脍炙人口　凝集

B.博大精深　喜闻乐见　凝结

C.包罗万象　喜闻乐道　凝固

D.绚丽多姿　津津乐道　凝聚

60. 防范“理财”陷阱，不仅是投资者个人理财的大事，也应当成为金融机构_____的职责。既是对投资者负责，也是_____金融机构自身品牌和形象的需要。

填入划横线部分最恰当的一项是（　　）。

A.必不可少　提高

B.当仁不让　打造

C.不可推卸　提升

D.不容置疑　塑造

61. “意外惊喜”不是游客在朝鲜可以经常遇到的东西，因为导游会_____地规划你的行程，通常不惜绕远路也要避免你接触普通朝鲜民众。可喜的是，一些非政府组织正在_____打破这层厚重面纱。

填入划横线部分最恰当的一项是（　　）。

A.周密　企图

B.谨慎　试图

C.严密　努力

D.审慎　考虑

62. 阿伦特指出，歧视是一项不可分割的政治权利。实际且正当的目标不是完全_____歧视，而是控制在社会领域。如今的时代与阿伦特发布这些论述的时代已经_____，种族歧视已绝对成为“政治不正确”。

填入划横线部分最恰当的一项是（　　）。

A.消灭　天差地别

B.解除　泾渭分明

C.破除　相去甚远

D.消除　截然不同

63. 尼采曾把母鸡下蛋的啼叫和诗人的歌唱相提并论，说都是“痛苦使然”。这个家常而_____的比拟，也恰恰符合中国文艺传统里一个_____的观点：苦痛比快乐更能产生诗歌，好诗主要是不愉快，烦恼或“穷愁”的表现或发泄。在中国古代，这个观点不但是诗文理论里的常谈，而且成为写作实践里的套路。

填入划横线部分最恰当的一项是（　　）。

A.形象　主流

B.通俗　主观

C.尖刻　偏执

D.生动　流行

64. 网络成瘾的心理机制比较复杂，有需要、动机等动力因素和抑郁、孤独、自制力差等人格特质因素。专家认为，体育锻炼作为网络替代品在满足个体需要过程中与人格关系密切。据报道，与不锻炼的人相比，经常参加体育锻炼的人有较强的自制力，他们更聪明、认真、富有想象力、有较强的自立能力。不仅如此，体育运动还可以产生短期心理健康效应。

对这段文字的主旨概括最准确的是（　　）。

A.评价体育锻炼对人格培养的重要意义

B.指出体育锻炼作为网络替代品的可能性

C.阐述体育锻炼对治疗网络成瘾的价值

D.说明体育锻炼具有促进心理健康的基本功能

65. 医疗系统有必要去革除自身的陈弊，净化我们的医疗环境，在解决看病难问题上更有作为。但在滥用药物这件事情上，如果我们意识不到问题的主要根源所在，缺乏足够的执法跟进，以及必要的国民反省意识，而总习惯性地将这种责任强加于医者身上，制造出现实在逼迫人们滥用药物的悲情，不但对医生们不公平，也可能使问题难以得到正视和解决。

作者主要表述的观点是（　　）。

A.医疗系统要在解决看病问题上发挥自身作用

B.药物滥用的责任不完全在医者

C.在处理医患矛盾时，医生往往会成为替罪羊

D.滥用药物的责任应归结于医疗系统本身，而不能强加在医生身上

根据材料，回答下列问题。

2012 年第三季度全国 100 个城市的公共就业服务机构市场中，用人单位通过公共就业服务机构招聘各类人员约 643.3 万人，进入市场的求职者约 610 万人，岗位空缺与求职人数比率上年同期上升了 1%。上年同期这 100 个城市中，用人单位通过公共就业服务机构招聘各类人员约 577.9 万人。

2012 年第三季度，在所有求职人员中：失业人员所占比重为 48.8%，其中，新成长失业青年占 24.2%（在新成长失业青年中应届高校毕业生占 51.4%），就业转失业人员占 13.4%，其他失业人员占 11.2%；外来务工人员的比重为 41%，外来务工人员由本市农村人员和外埠人员组成，其中本市农村人员为 95.2 万人。

2012 年第三季度全国十个城市岗位需求和求职信息

城市	岗位空缺与求职人数的比率	第二产业需求岗位占比（%）	第三产业需求岗位占比（%）	岗位空缺大于求职人数缺口最大的前三个职业
天津	0.81	24.4	75.6	推销展销人员；电气电子设备装配人员；储运人员
上海	1.08	10．5	89.4	餐厅服务员、厨工；治安保卫人员；营业人员、收银员
重庆	1.02	32.1	67	机械冷加工人员；裁剪缝纫人员；推销展销人员
石家庄	1.02	15.1	84.9	推销展销人员；行政业务人员；清洁人员
福州	1.26	63.7	35.7	搬运、包装人员；电子元件、器件制造人员；餐厅服务员、厨工
郑州	1.49	7.7	92.2	推销展销人员；部门经理；简单体力劳动人员
武汉	1．15	26.3	72．5	推销展销人员；机械冷加工人员；裁剪缝纫人员
长沙	1．11	33.4	65.5	机械冷加工人员；治安保卫人员；清洁人员
西安	0.95	33.5	61.2	机械冷加工人员；治安保卫人员；清洁人员
成都	1.04	36.8	6 2.8	推销展销人员；餐厅服务员、厨工；采购人员

66. 与 2011 年同期比，2012 年第三季度全国 100 个城市调查的公共就业服务机构市场供求中，进入市场的求职者人数：（　　）。

A.高于上年同期

B.低于上年同期

C.与上年同期持平

D.无法推出

67. 2012 年第三季度全国 100 个城市，求职的新成长失业青年中，应届高校毕业生人数约为：（　　）。

A.66 万

B.71 万

C.76 万

D.81 万

68. 2012 年第三季度全国十个城市中，第三产业需求岗位数超过第二产业 2 倍的城市共有：（　　）。

A.3 个

B.4 个

C.5 个

D.6 个

69. 2012 年第三季度全国十个城市中，岗位空缺大于求职人数缺口的最大的前三个职业，在半数以上城市中出现过的是：（　　）。

A.推销展销人员

B.治安保卫人员

C.机械冷加工人员

D.餐厅服务员、厨工

70. 从上述资料能够推出的是：（　　）。

A.2012 年第三季度在全国 100 个城市，进入市场的外来务工人员在新成长失业青年中所占的比重

B.2012 年第三季度在全国 100 个城市，进入市场的外来务工人员中外埠人员在求职者中所占的比重

C.2012 年第三季度在全国十个城市中，劳动力缺口最大的岗位

D.2012 年第三季度在全国十个城市中，失业人口最多的城市

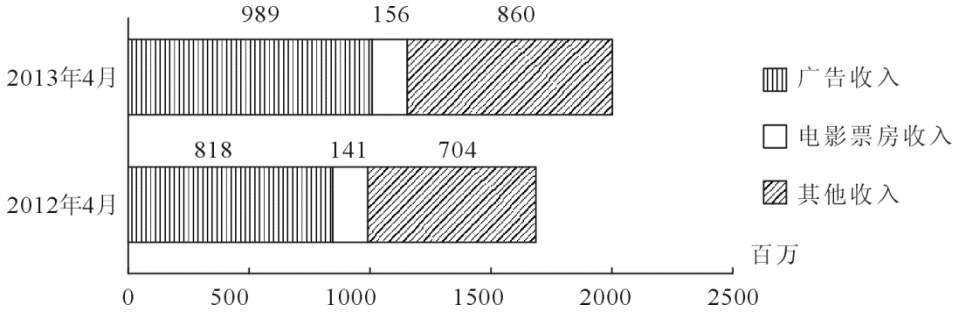

根据材料，回答下列问题。

2012 及 2013 年 1~4 月某市电影院线票房情况

	场次（万场次）		观众人次（百万人次）		票房收入（亿元）	
	2012 年	2013 年	2012 年	2013 年	2012 年	2013 年
1 月	9.77	10.91	3.19	3.50	1.28	1.47
2 月	9.02	9.79	2.89	3.36	1.19	1.54
3 月	9.47	11.07	2.18	3.17	0.88	1.34

4 月	8.87	11.13	3.08	3.72	1.41	1.56

71. 2013 年 1~4，该市电影院线平均每场电影观众人数最少的月份是：（　　）。

A.1 月

B.2 月

C.3 月

D.4 月

72. 2013 年第一季度，该市电影院线平均每场电影的票房收入约约为多少元?

A.1170

B.1370

C.1570

D.1770

73. 2013 年 1~4 月，该市电影院线票房收入同比增量从高到低排序正确的是：（　　）。

A.3 月—2 月—1 月—4 月

B.4 月—2 月—1 月—3 月

C.3 月—4 月—2 月—1 月

D.4 月—3 月—1 月—2 月

74. 2012 年 1~4 月，该市平均每天观看电影的观众超过 10 万人次的月份有几个?

A.1

B.2

C.3

D.4

75. 关于 2013 年 4 月该市广播影视情况，能够从资料中推出的是：（　　）。

A.广告收入同比上升了近两成

B.电影观众人次环比增速下降

C.电影票房收入同比增速快于其他收入

D.电影播放场次环比增速慢于同比增速

根据材料，回答下列问题。

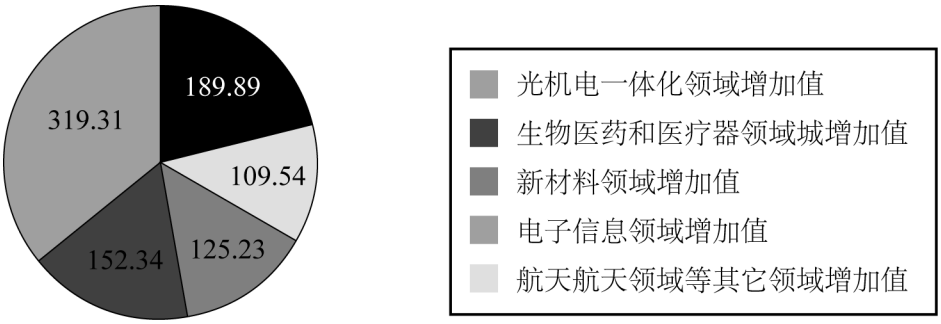

2011 年前十一个月，某省高新技术产业完成总产值 3763，00 亿元，实现增加值 896.31 亿元。增加值同比增长 30.74%，比规模以上工业增加值高 11.64 个百分点，占规模以上工业增加值的比重达到 25.32%.高新技术产业各领域的增加值如下图所示：

高新技术产业备领域增加值饼形图（单位：亿元）

华图教育

76. 2011 年前十一个月，该省规模以上工业增加值同比增长约为多少?

A.11.64%

B.19.10%

C.30.74%

D.42.38%

77. 2010 年前十一个月，该省规模以上工业增加值约为多少亿元?

A.2972

B.3540

C.3865

D.4373

78. 2011 年前十一个月，光机电一体化领域实现增加值与生物医药和医疗器械领域、新材料领域、电子信息领域增加值总和的比约为：（　　）。

A.3:5

B.3:4

C.5:6

D.9:10

79. 若该省高新技术产业增加值保持同样的增长速度。则 2012 年前十一个月高新技术产业增加值比 2010 年同期约增加多少亿元?

A.210.7

B.486.3

C.275.5

D.685.6

80. 关于该省高新技术产业各领域增加值情况，下列说法错误的是：（　　）。

A.生物医药和医疗器械领域的增加值超过全省高新技术产业增加值的 1/6

B.光机电一体化领域与新材科领域增加值之和大约是全省高新技术产业增加值的 1/2

C.航空航天领域实现的增加值可能不到全省高新技术产业增加值的 1/3

D.生物医药和医疗器械领域与电子信息领域增加值之和不到全省高新技术产业增加值的 1/4

华图教育

第三部分 综合知识

一、单项选择题（本部分 道题，共 分）

81. 某完全竞争厂商所面临的产品的市场价格为每件 10 元，该厂商的平均成本为每件 6 元，其中：平均固定成本为 3 元，平均可变成本中的原材料市场已下降 50%，该厂商当前的正确决策是（ ）。

A.按 9 元价格出售

B.按 10 元价格继续出售

C.按 7 元价格出售

D.立即停产

82. 政府购买性支出的增加，往往会直接或间接增加社会总需求，从而导致（ ）。

A.所需生产资料减少

B.企业利润率下降

C.国民收入增加

D.社会生产状况不断萎缩

83. 与一般的供给曲线不同，劳动供给曲线具有一个鲜明的特点，即它具有一段“向后弯曲”的部分。当工资较低时，随着工资的上升，消费者为较高的工资吸引将（ ）闲暇，增加劳动供给量。在这个阶段，劳动供给曲线向（ ）倾斜。

A.减少，右上方

B.减少，左上方

C.增加，右上方

D.增加，左上方

84. 如果中央银行设定了一个利率目标，并决定长期保持这个目标不变，那么（ ）。

A.中央银行不再能够控制货币供给，因为央行为了达到利率目标必须时时调整货币的供给

B.经济中的许多不稳定因素将会被消除

C.经济将迟早陷入衰退，因为中央银行没有能够为经济的增长提供充足的货币

D.通货膨胀将能够避免，因为央行总是及时做出反应

85. 金融市场的参与者通过买卖金融资产转移或者接受风险，利用组合投资可以分散投资于单一金融资产所面临的非系统风险，这属于金融市场的（ ）功能。

A.货币资金融通

B.风险分散与风险管理

C.资源配置

D.经济调节

86. 某企业持有一张半年后才到期的汇票，面额为 2000 元，到建设银行请求贴现，银行确定该票据的贴现率为年利率 5%。则企业获得的贴现金额是（ ）。

A.2000 元

B.1950 元

C.1900 元

D.1850 元

87. 中央银行对市场进行政策调节时，效果最为强烈的金融工具是（　　）。

A.法定存款准备金率

B.再贴现率

C.银行再贷款率

D.存款利息率

88. 下列关于国际收支平衡表的说法错误的是（　　）。

A.包括经常项目和资本项目

B.资本项目，是国际收支中最基本、最主要的项目

C.净误差与遗漏是一个人为的平衡项目

D.金融项目记录的是一国对外资产和负债的所有权变动的所有交易

89. 定期存款在存期内如果遇到利率调整，则（　　）。

A.整个存期内利息都按照调整日挂牌公告的利率计算

B.调整前的利息按照存单开户日挂牌公告的利率计算，调整后的利息按照调整日挂牌公告的利率计算

C.整个存期内的利息按照存款到期日挂牌公告的利率计算

D.整个存期内的利息按照存单开户日挂牌公告的利率计算

90. 能够适应在一个组织内同时有几个项目需要完成，每个项目有需要具体不同专长的人在一起工作才能完成这一特殊要求的组织结构，其所具有的最主要的局限是（　　）。

A.系统刚性较大，不以迅速适应新环境

B.双重指挥

C.经营部门“各行其是”

D.委曲求全、折衷调和

91. （　　）提出，在激励过程中，一定要力求公正；影响激励效果的不仅有报酬的绝对值，还有报酬的相对值。

A.马斯洛需求理论

B.斯金纳的强化理论

C.赫兹伯格的双因素理论

D.亚当斯的公平理论

92. “管理就是决策”的提出者是（　　）。

A.福利蒙特·卡斯特

B.赫伯特·西蒙

C.切斯特·巴纳德

D.马斯洛

93. A 公司于 2012 年 11 月 5 日从证券市场上购入 B 公司发行在外的股票 2000 万股作为交易性金融资产，每股支付价款 5 元，另支付相关费用 10 万元，2012 年 12 月 31 日，这部分股票

的公允价值为 10500 万元，A 公司 2012 年 12 月 31 日应确认的公允价值变动损益为（　　）万元。

A.损失 10

B.收益 500

C.收益 490

D.损失 500

94. 下列各项中，不应确认为其他货币资金的是（　　）。

A.企业购买的准备随时出售的债券

B.企业为购买股票向证券公司划出的资金

C.企业汇往外地建立临时采购专户的资金

D.企业向银行申请银行本票时拨付的资金

95. 2016 年 5 月 10 日，甲公司以银行存款 5 000 万元从二级市场购入乙公司股票 500 万股，准备长期持有，占乙公司 30%的股份，对乙公司有重大影响，甲公司为取得该部分股权另支付手续费等必要支出共 50 万元。购入股票时，乙公司可辨认净资产的公允价值为 20 000 万元，甲公司取得长期股权投资的入账价值为（　　）万元。

A.20 000

B.5 050

C.5 000

D.6 000

二、多项选择题（本部分　道题，共　分）

96. 满足供给的条件包括（　　）。

A.高价格

B.有商品

C.好质量

D.愿出售

97. 下述因素或事件可能导致旅行车价格上升的有（　　）。

A.计划生育政策放松，人们决定多生孩子

B.钢铁工人罢工提高了钢铁的价格

C.工程师成功研发了用于旅行车生产的新的自动化机器

D.客货两用汽车价格的上升

E.股市崩盘导致人们的财富缩水

98. 一位消费者宣称，他早饭每吃一根油条要喝一杯豆浆，如果给他的油条数多于豆浆的杯数，他将把多余的油条扔掉，如果给他的豆浆杯数多于油条数，他将把多余的豆浆倒掉。这说明（　　）。

A.关于这两种食品的无差异曲线是一条直线

B.关于这两种食品的无差异曲线是直角弯曲的

C.这符合标准的无差异曲线定义

D.这是无差异曲线的特例

E.对于这位消费者而言，这两种商品是完全互补品

99. 完全竞争市场所具有的特征是（　　）。

A.市场上有众多的消费者和厂商

B.厂商生产具有差别的产品

C.完全信息对称

D.进入和退出市场是自由的

100. 完全垄断的产生主要是因为（　　）。

A.控制了劳动力

B.控制了生产资源

C.获得了专营权

D.掌握了某种专有技术

E.以上都对

101. 下列研究题目中属于宏观经济学研究的范围的有（　　）。

A.家庭把多少收入用于储蓄的决策

B.政府管制对汽车废气的影响

C.国民储蓄对经济增长的影响

D.企业关于雇佣多少工人的决策

E.通货膨胀与货币量变动之间的关系

102. 导致均衡国民收入增加的原因是（　　）。

A.消费增加

B.投资增加

C.政府购买增加

D.储蓄增加

103. 下列属于通货膨胀的经济现象是（　　）。

A.需求扩张

B.存货增加

C.价格上涨

D.价格下降

104. 信用货币制度的特点有（　　）。

A.黄金作为货币发行的准备

B.贵金属非货币化

C.国家强制力保证货币的流通

D.金银储备保证货币的可兑换性

E.货币发行通过信用渠道

105. 关于货币层次划分的意义正确的有（　　）。

A.通过对货币供应量指标的分析，可以观察、分析国民经济的变动

华图教育

B.有利于中央银行调控货币供应

C.有利于货币政策执行效果的评估

D.有助于支付手段和流通手段的职能的发挥

106. 按信用创造的主体来划分，信用可以分为商业信用、银行信用、国家信用和消费信用。下列属于消费信用的有（　　）。

A.某超市向某人提供额度为 2000 元的赊销业务

B.某企业向某超市提供额度为 200 万元的赊销业务

C.某建材商允许某人对其所购置的装修材料以分期付款方式在两年内还清

D.某银行向某人提供 10 万元的经济适用房贷款

107. 在下面各种因素中，能够对利息率水平产生决定或影响作用的有（　　）。

A.物价水平

B.借贷资本的供求

C.平均利润率水平

D.国际利率水平

E.最高利润水平

108. 金融期权是金融市场重要的衍生工具，期权价值的决定因素主要有（　　）。

A.合同金额

B.执行价格

C.期权期限

D.风险市场利率

E.期权代表资产的风险度

109. 在证券回购协议中，可以作为标的物的有（　　）。

A.国库券

B.政府债券

C.商业票据

D.信用证

E.大额可转让定期存单

110. 按照金融工具的交易程序不同，金融市场可划分为（　　）。

A.资本市场

B.流通市场

C.发行市场

D.传统金融市场

E.金融衍生品市场

111. 下列属于短期资金市场的有（　　）。

A.同业拆借市场

B.回购协议市场

C.短期债券市场

D.票据市场

华图教育

E.短期资金借贷市场

112. 非银行金融机构是随着金融资产多元化、金融业务专业化而产生的，非银行金融机构主要包括（　　）。

A.金融资产管理公司

B.信托投资公司

C.财务公司

D.租赁公司

113. 由中国银监会统一监督管理的金融机构是（　　）。

A.财务公司

B.金融资产管理公司

C.政策性银行

D.证券公司

E.农村信用社

114. 中央银行的负债业务有（　　）。

A.外汇

B.通货发行

C.国库存款

D.商业银行等金融机构存款

E.国际储备

115. 根据你对商业银行的理解，下列有关商业银行的哪些表述是不恰当的?

A.商业银行既可以是国有独资银行，也可以是非国有的股份制银行

B.商业银行是依照《商业银行法》而非《公司法》设立的

C.经国务院银行业监督管理机构批准成立的商业银行的分支机构依法独立承担民事责任

D.商业银行只能被接管而不能破产

116. 关于手机银行和电话银行，下列说法正确的有（　　）。

A.电话银行业务是银行通过电话自动语音及人工服务应答（客户服务中心）方式为客户提供的银行服务

B.手机银行就是用手机拨打的电话银行

C.电话银行提供的服务包括各类账户之间的转账、代收代付、各类个人账户资料的查询、个人实盘外汇买卖等银行服务

D.手机银行和电话银行都属于电子银行

117. 商业银行的现金资产包括（　　）。

A.库存现金

B.在中央银行中的存款准备金

C.同业存款

D.托收过程中的资金

118. 我国商业银行控制贷款资产风险的主要措施有（　　）。

A.增强风险防范意识

B.提高担保抵押贷款的比重

C.严格贷款审批制度

D.推行贷款五级分类管理

119. 中央银行对金融机构的信用进行直接控制时通常采用下列手段（　　）。

A.信用配额

B.规定商业银行的流动性比率

C.直接干预

D.规定存贷款利率高限

E.优惠利率

120. 货币政策的操作目标包括（　　）。

A.基础货币

B.准备金

C.短期利率

D.货币供应量

E.长期利率

121. 固定汇率制度下，一国的通货膨胀上升，物价上涨，本国货币对内贬值，此时可能出现的情况是（　　）。

A.本国出口下降

B.国际收支发生逆差

C.国内资本可能向外国流出

D.国际资本可能向国内流入

122. 下列风险情形中，属于金融风险中市场风险的包括（　　）。

A.因通货膨胀导致企业收益下降

B.大量负面评论影响企业声誉

C.债务人不能按时还本付息

D.银行利率上升导致金融工具价格下跌

123. 制定《巴塞尔协议》的目的在于使国际银行业（　　）。

A.平等竞争

B.更为稳健地经营

C.盈利能力更强

D.实现银行分业经营

E.统一资本的计算方法与标准

124. 目标管理实施的阶段有（　　）。

A.目标的设置

B.实施目标过程的管理

C.总结和评估

D.确定适当时间

125. 费德勒领导权变理论中，影响领导有效性的环境因素有（　　）。

华图教育

A.职位权力

B.领导者和下级的关系

C.员工的成熟度

D.任务结构

126. 符合梅奥对人的假设的有（　　）。

A.交往的需要是人们需要的主要动机

B.大多数人都没有什么雄心壮志，尽可能逃避工作

C.管理人员应该更多注意对人的体贴关心和爱护

D.人的需求很复杂，不同发展阶段、不同生活条件都会产生不同需求

127. 下列属于组织设计的原则的有（　　）。

A.执行与监督分离原则

B.统一指挥原则

C.管理幅度适度原则

D.限定原则

128. 在沟通障碍中，属于主观沟通障碍的是（　　）。

A.种族引起的沟通障碍

B.沟通方式选择不当引起的沟通障碍

C.空间距离引起的沟通障碍

D.社会、文化背景的差距引起的沟通障碍

129. 甲公司 2016 年 1 月 1 日开始自行研究开发无形资产，12 月 1 日达到预定用途。其中，研究阶段发生职工薪酬 30 万元、计提专用设备折旧 40 万元；进入开发阶段后，相关支出符合资本化条件前发生的职工薪酬 30 万元、计提专用设备折旧 30 万元，符合资本化条件后发生职工薪酬 100 万元、计提专用设备折旧 200 万元。2016 年 12 月 1 日，该无形资产研发成功并达到预定用途，预计使用年限为 10 年，采用直线法摊销，不考虑净残值等其他因素。甲公司 2016 年对上述业务进行的下列会计处理中，正确的有（　　）。

A.研发阶段确认的管理费用为 130 万元

B.无形资产达到预定用途确认的成本为 300 万元

C.影响 2016 年管理费用的金额为 157.5 万元

D.2016 年末无形资产的账面价值为 272.5 万元

130. 下列关于存货盘点的说法中，正确的有（　　）。

A.存货盘盈时，经批准后，存在计入管理费用科目的情况

B.存货盘亏时，经批准后，存在计入管理费用科目的情况

C.企业发生存货盘盈盘亏，会涉及到“待处理财产损溢”科目

D.企业发生存货盘盈盘亏，不会涉及到“其他应收款”科目

131. 下列事项中，可能会引起资本公积总额发生变动的有（　　）。

A.用资本公积转增资本

B.企业接受投资者投入的资本

C.与发行权益性证券直接相关的手续费、佣金等交易费用

D.企业接受捐赠的无形资产

132. 企业发生的下列事项中，影响“投资收益”科目金额的有（　　）。

A.交易性金融资产在持有期间取得的现金股利

B.持有期间，持有至到期投资的面值和票面利率确定的利息

C.处置权益法核算的长期股权投资时，结转持有期间确认的其他权益变动金额

D.取得可供出售金融资产发生的交易费用

133. 下列事项中，应通过“其他应付款”科目核算的有（　　）。

A.无力支付到期的银行承兑汇票

B.销售商品收取的包装物押金

C.应付租入包装物的租金

D.应付经营租入固定资产的租金

134. 下列各项固定资产，不应当计提折旧的有（　　）。

A.未使用的厂房

B.已单独计价入账的土地

C.经营租入的机器设备

D.已提足折旧仍继续使用的固定资产

135. 下列各项中，属于现金流量表所指的“现金”的有（　　）。

A.银行本票存款

B.信用证保证金存款

C.信用卡存款

D.存出投资款

华图教育

答案与解析

第一部分 英语

1. 【答案】B。细节题。通过 rise of oil 可以定位到第一段 Since OPEC agreed to supply-cuts in March, the price of crude oil has jumped to almost $26 a barrel, up from less than $10 last December.可知由于供应量的下降，原油价格大幅上升。

2. 【答案】D。细节题。这句话是对第三段第二、三句的改写 In most countries the cost of crude oil now accounts for a smaller share of the price of petrol than it did in the 1970s. In Europe, taxes account for up to four-fifths of the retail price, so even quite big changes in the price of crude have a more muted effect on pump prices than in the past. 句意：现在原油成本占汽油价格比例减少，税费占比增加，所以原油价格飙升对汽油价格的影响较小，即便非常大幅的原油价格飙升，也只会对汽油价格产生比以往温和的影响。可见如今影响汽油零售价格的是税费。

3. 【答案】D。通过 Economic Outlook 和 rich countries 可以定位到第四段 5、6 句。The OECD estimates in its latest Economic Outlook that, if oil prices averaged $22 a barrel for a full year, compared with $13 in 1998, this would increase the oil import bill in rich economies by only 0.25-0.5% of GDP. That is less than one-quarter of the income loss in 1974 or 1980.可知油价对 GDP 的影响并没有很大。

4. 【答案】A。主旨题。在第三段首句提出作者观点，我们有充分的理由预期这次油价上涨所带来的经济影响不会影响，借着阐述原因，因此可以得出的结论“此次原油价格上涨对国际油价以及经济形势影响不大”。

5. 【答案】A。态度题。作者一、二段提出问题，三、四、五段亮出观点，认为这次油价上涨带来的经济影响不会很严重，随后从多个角度分析指出此次不会发生经济衰退，尤其在末段，作者强调了无需为此次油价变化担心，表明了总体乐观的态度。

6. 【答案】C。根据 who support mergers，定位到第二段前两句，垄断的威胁通过来自公路运输的激烈竞争而消除，可以判断 C 正确。

7. 【答案】D。态度题。第二段末及第五段首尾句都指出了托运商对铁路行业合并的担忧，前者托运商抱怨合并会带来垄断威胁，后者托运商担心进一步的合并趋势会使铁路公司转嫁合并成本。由此看到托运商对铁路合并的态度是忧虑担忧，D 选项正确。

8. 【答案】C。细节题。第三段末提到，申诉过程耗财耗时，并且只有在极端特殊的情况下才有效，暗示多数托运商不太可能因为收费高而申诉。

9. 【答案】B。指代题。第四段第 3 句提到，铁路公司处于决定托运商谁荣谁衰的地位，4 句则提出了疑问，难道我们真的想让铁路公司成为市场上决定谁败谁荣的…？显然 determining which companies will flourish and which will fail.与 who wins and who loses 为同义词，因此得出，arbiters 主要扮演裁决仲裁者的角色，为 B 选项。

10. 【答案】A。询问铁路公司成本增长的原因，可从第五段第二句看到，铁路公司的收入仍然不足以支付为满足不断增长的运输需要而投入的资金。第三句 yet 转折之后，文章内容

围绕“”铁路公司在并购过程中耗费巨大运营成本展开。该段最后谈到托运商担心铁路方会在并购过程中的额外开支转嫁到他们身上。由此可以推知，铁路公司的相互收购耗资巨大，造成铁路公司的成本大幅增加，所以 A 是主要原因。

11. 【答案】C。细节题。通过题干 Human ingenuity 可以定位到第一段第一句。Since the dawn of human ingenuity, people have devised ever more cunning tools to cope with work that is dangerous, boring, burdensome, or just plain nasty. 可知，自从人类萌发了创造力，就一直在发明越来越巧妙的工具来处理那些危险、枯燥、繁重或令人厌恶的工作。所以 C 选项为正确答案。A 选项使用机器去创作科幻小说。B 选项，制造业中机器的广泛使用。C 选项，发明工具以处理困难和危险的工作，D 选项，精英们对危险和乏味工作的巧妙处理。

12. 【答案】C。猜词题。通过 As a result, the modern world is increasingly populated by intelligent gizmos whose presence we barely notice but whose universal existence has removed much human labor.可知，该句为第二段中心句，现代社会充斥着越来越多的职能 gizmos，虽然我们都注意不到它们，但它们的普遍存在却减少了大量人类劳动力。由此可见，gizmos 的特点是：普遍存在和节省劳力。下文提到的“工厂机器人”、“银行自动柜员机”、“驾驶地铁的机器人司机”等都是对其进行的举例说明。所以 C 选项 device 是正确答案，表示机器、设备或装置。

13. 【答案】D。第三段首句指出，下一阶段的机器人必须能够在更少的人类监控下运营，并且至少能够独立地做些决定，但这一目标向我们提出了挑战。第二局指出，此项挑战很艰巨的原因：机器人可以处理具体的错误，但没有足够的“常识”与不断变化的世界进行可靠的互动。由此可知，机器人目前还必须在人类监控下工作，还不能独立适应不断变化的外部环境。

14. 【答案】B。从第三段，以及上一题的分析，可知，当前阶段机器人只能在较多的人类监控下运行，可以处理具体的错误但不能独立做决定，因此 B 选项是机器人可以做的。对应原文第三段第二句 While we know how to tell a robot to handle a specific error。

15. 【答案】C。通过题干 monkey 可以定位到最后一段，But the human mind can glimpse a rapidly changing scene and immediately disregard the 98 percent that is irrelevant, instantaneously focusing on the monkey at the side of a winding forest road or the single suspicious face in a big crowd. The most advanced computer systems on Earth can't approach that kind of ability, and neuroscientists still don’t know quite how we do it. 句意：但是人脑只要瞥一眼快速变化的场景，就能迅速排出 98%的不相干信息—立刻聚焦于蜿蜒的森林小路边的一只猴子，或者一大群人中的一张可疑面孔上。世界最先进的计算机系统也不能接近这种能力，而神经科学家们至今仍然不知道我们（人类）是怎样做到的这一点。可知 C 选项，在聚焦相关信息方面远不如人脑，是正确的。

第二部分 行政能力测试

16. 【答案】B。本题考查图形推理数量类。左边一组面的个数分别是 0、1、2 个，右边一组面的个数是 2、3、？个，分别呈现等差数列，所以选择 4 个面的 B 项。

17. 【答案】C。本题考查图形推理数量类。已知图形中曲线的数量都是 4 条，因此选择带有

4 条曲线的 C 项。

18. 【答案】C。本题考查图形推理位置类。竖线每次顺时针移动一个格子，横线每次逆时针移动一个格子，因此选择 C 项。

19. 【答案】D。本题考查图形推理位置类。横线分别在上、下、上、下的位置上，按此规律，横线应移动到上方，排除 AC。另外一个元素每个图形中各不相同，B 项中三角形已经出现过排除 B 项，选择 D 项。

20. 【答案】B。本题考查图形推理样式类。左边一组三个图形中的元素，在右边一组应全部出现，还缺小三角形和半圆形状，因此选择 B 项。

21. 【答案】C。开支大于收入的时候就会产生经济赤字，售价大于进价就会产生销售利润。因此选择 C。

22. 【答案】B。本题考查定义判断法律法规类。定义关键词：①前提：对于公民、法人和其他组织的符合条件的申请依法应该履行；②结果：无正当理由拒绝履行或拖延履行。B 项，前提：陈某提出职称评定申请；结果：职称评定被拒绝。申请职称评定不属于“依法应该实施的行为”也不属于“某种法定职责”，并且该行为是在行政机关及其内部职工之间发生的，不符合“行政违法行为”，其与关键词①②均不相符，不符合定义要求；A、C、D 项，均与关键词①②相符，符合定义要求。故答案为 B。

23. 【答案】C。本题考查定义判断法律法规类。C 项必须”一词过于牵强，所抢财物并不限定于金银珠宝和首饰。解答此类问题应注意特殊与一般的关系。

24. 【答案】C。本题考查定义判断社会学类。关键词①：人们共同约定来指称一定对象的标志物；②：可以包括以任何形式通过感觉来显示意义的全部现象。A、B、D 三项都不属于人们共同的约定，只有 C 项中的红绿灯属于人们共同约定标志物。故答案为 C。

25. 【答案】A。定义中关键词①“产品有缺陷”②“人身或其他直接财产损失”，A 项符合题干定义要求，B 项不符合关键词②，C 项不符合关键词②，D 项不符合关键词①，故此题答案为 A。

26. 【答案】D。题干翻译为：甲→乙且丙且丁，A 项、B 项否前错误，C 项肯后错误，D 项否定且关系其中一项，整个且关系都是假的，否后必否前，甲肯定不炒股，不管 C 如何，D 项的判断都是对的。因此选择 D 项。

27. 【答案】A。题干是一个反问句，翻译为：虎子→虎穴。B、C、D 均与题干相符，A 项犯了肯后错误，因此选择 A 项。

28. 【答案】B。吴飞和郭博说的话是一组矛盾，题干中唯一的真话只存在于吴飞和郭博中，其他的林川和郑傅说的话都是假话，所以林川说了假话，那么是林川捐的。故答案为 B。

29. 【答案】C。甲乙所说矛盾，故甲与乙必有一人所说为真，另一个为假。丙的话一定为假，浇树的是丙，这样可推出答案为 C。

30. 【答案】A。钱教授与孙教授的话完全矛盾，所以必有一真一假。如果钱教授说的话为真，则孙教授说的话为假，那么赵教授的两个判断都为真，这样就有两个人的两个判断都为真，即赵教授和钱教授。所以钱教授说的话不可能为真，孙教授所说的话为真，即“冠军不是中国科技大学队，而是清华大学队”。故答案为 A。

31. 【答案】A。本题考查类比推理逻辑关系。A 项，教室中有黑板，实验室中有器皿。B 项

教室的功能是学习，但实验室的功能不是生产，排除。C 项教室对应教师，实验室对应研究员，是主动的对应，教室对应学生是被动的对应，排除。D 项明显错误，因此选择 A 项。

32. 【答案】B。进口价格变化为 $15\times\frac{1+20\%}{1+50\%}=12$ （元/公斤）。

33. 【答案】D。设 A 等为 x 件，B 等为 y 件，C 等为 z 件，则：

$\begin{cases} x+y+z=10 \\ 3x+2y+z=5\times3 \end{cases}, x,y,z\in N$ ，则（3x+2y+z）-（x+y+z）=2x+y=5。

此时，解得：$\begin{cases} x=0 \\ y=5 \\ z=5 \end{cases}$ 或 $\begin{cases} x=1 \\ y=3 \\ z=6 \end{cases}$ 或 $\begin{cases} x=2 \\ y=1 \\ z=7 \end{cases}$ 。因此，只有 D 项正确。

34. 【答案】C。设今年一、二季度降水量增量均为 x，一、二季度降水量增长率分别为 r_1 和 r_2，则今年一、二季度总增长率为：$\frac{2x}{\frac{x}{r_1}+\frac{x}{r_2}}=\frac{2r_1r_2}{r_1+r_2}=\frac{2\times9\%\times11\%}{9\%+11\%}=9.9\%$ 。

35. 【答案】A。多级数列。先作差，得到 1.4.9.25.64，即 12.22.32.52.82，底数组成的数列 1.2.3.5.8 是和递推数列，即第三项为前两项之和，于是可以求出（　　）=169+104=273。故本题选 A。

36. 【答案】C。三级数列，做两次差后，为 2，6，18，是一个公比为 3 的等比数列。

37. 【答案】C。分数数列。分组。分子-1，-3，-5 组成公差为-2 的等差数列，分母 4，8，16 组成公比为 2 的等比数列，故括号中为（1/2），答案为 C 选项。

38. 【答案】B。基础数列。数列变化幅度较小且呈递增趋势，优先考虑作差。作差后得到新数列：5、7、11、13、（17），为连续质数列，下一项为 17。则题干所求项得：38+17=55。故正确答案为 B。

39. 【答案】C。做差数列。原数列后一项减去前一项，分别为 2，4，6，8，10，因此，空缺项为 23-10=13。

40. 【答案】C。羽＝2 乒①，足＝3 篮②，4 乒＝羽＋足＋篮③，其中①③联立容易化简，所求为羽毛球，将①代入③，可得 2 羽＝羽＋足＋篮，即羽＝足＋篮。因此，本题选 C。

41. 【答案】B。要使银杏树最多，考虑极限情况，只需要从一侧一端开始就种植银杏树。那么一侧每隔 3 棵银杏树种 1 棵梧桐树，即每 4 棵中的前 3 棵为银杏树，35÷4＝8……3，则银杏树为 3×8＋3＝27 棵；另一侧每隔 4 棵梧桐树种 1 棵银杏树，即每 5 棵的第 1 棵为银杏树，35÷5＝7，则银杏树有 7 棵；27＋7＝34 棵。因此，本题选 B。

42. 【答案】A。全价为 2000，设为 x 张；九折为 1800，设为 y 张；五折为 1000，设为 z 张，则有 x＋y＋z＝20，2000x＋1800y＋1000z＋170×20＝27000，化简可得 x＋y＋z＝20，10x＋9y＋5z＝118，要知 x 与 y 的关系，消元 z，可得 5x＋4y＝18，只有 x=y=2 的时候，等式成立。因此，本题选 A。

43. 【答案】C。Y 取上限时，其他两个公司可以为 0，则 X＝Y，排除 A；取特值，当 X 取 1、2、3 时，Y 取最多的下限均为 1，与 x 轴平行。因此，本题选 C。

44. 【答案】D。该题为工程问题的变形，总量＝效率×时间，因为题目中只给了时间，考虑赋值，根据效率倍数关系，设阴雨天效率为 2，晴天效率为 5，则总量为 5×18＝90。6 月 1 日到 7 月 1 日为 30 天，设阴雨天为 x，则晴天为 30－x，可得 2x＋5×（30－x）＝90，解得 x＝20。因此，本题选 D。

45. 【答案】C。每个部门的参赛选手比赛顺序必须相连，体现“相邻”原则，考察捆绑法。将 3 个部门分别看成一个整体，进行排序， ＝6；然后 3 个部门内部各自排序，依次为 ＝6、 ＝2、 ＝24；分步用乘法，可得 6×6×2×24＝1728。因此，本题选 C。

46. 【答案】B。题中没有给出具体数值，考虑赋值。设 A 前三季度完成 100，则 B 前三季度完成 120，则 B 全年完成 120/3＋120＝160，则 A 全年完成 192，可得 A 第四季度完成 92，前三季度平均完成，则第四季度业绩是前三季度平均值的 92÷（100/3）＝2.76。因此，本题选 B。

47. 【答案】A。9 点时为 90 度，每分钟分针比时针快 5.5 度，则经过 30/5.5 分，第一次到达 120 度，9 时 30/5.5 分为会议开始时间；11 时分针与时针夹角 30 度，则分针比时针多转 150 度，二者呈 180 度，此时为 11 时 150/5.5 分。在该过程中，要第一次到达 90 度，分针比时针多转 150 度，此时为 9 时 180/5.5 分；此后每 180/5.5 分就出现 1 次垂直的状态，还可以出现 3 次，一共是 4 次。因此，本题选 A。

48. 【答案】C。抽屉原理，取极端情况，每一类都由尽可能多的不到 70 的人数考上，则前三类各 69 人，人力资源管理类 50 人，此时，再多一人，必然有一类超过 70 人，因此所求人数为 69×3＋50＋1=258（人）。

49. 【答案】D。文段主题句是第二句，通过转折词“但实际上”引导的一句话“公众素养是科技发展的土壤”，即强调公众素养和科技发展之间的关系，D 项是对主题句的同义替换。文段主要强调的是科技发展依赖公众素养，并未说全民科学素质低，所以谈不上势在必行和亟待提高，A、C 两项与主题不符；B 项理解有误，按照文段意思，公民科学素养应该是科技发展的“软实力”。本题答案选 D。

50. 【答案】D。文段首先谈到了国家提高个税起征点本意是好的，但是会存在一些问题。紧接着文段第二句以结论词“因此”引出解决问题的具体对策，一方面是提高个税起征点保护低收入群体的正当利益，另一方面要更新观念。对应四个选项，只有 D 选项概括了文段所提的具体对策，前半句是对文段中第一项对策的同义替换，后半句“还有许多问题需要完善”也就是说，我们需要在政策的制定实施方面应该更新观念。因此，正确选项为 D

51. 【答案】D。文段一开始引用哲学家的话，引出本文段讨论的话题“幸福需要自我调试和社会调整”。接下来分别从哲学家和心理学家两个角度来谈论对幸福的理解。哲学家从自身难以满足的欲望来阐发幸福，强调的是幸福需要自我调试；心理学家从社会上人与人之间收入分配是否公平而非自身收入是否充足来阐发幸福，强调幸福需要社会调整。故本题答案为 D。A 项表述片面；B 项的“心态”在文段中没有提及；C 项表述无中生有，文段并没有讲述幸福获取的途径首先要降低自己的期望。

52. 【答案】D。文段首句阐述了一种不良的学术背景，接着说明了在这种背景下，学术批判变成了有些学人自我彰显的“噱头”，学术存在一种为了批判而批判的问题，最后总结为“当

这种现象泛化为普遍之时，必将是学术死亡之日”，言下之意就是不能这样去做，即要求我们坚持“学术之追求真理性认识的本然功能”，而不能去为了批判而批判。观察四个选项，只有 D 项是文段意在说明的。A 项曲解文意，由文段末句可知，“当这种现象泛化为普遍之时，必将是学术死亡之日”，这种现象是指为了批判而批判的现象，而不是包含了所有的学术批判；B 项属无中生有，文段中并没有体现“政治斗争”；C 项在文段中没有体现。本题答案选 D。

53. 【答案】D。文段为总分结构。主要论述汉语国际推广活动在世界各地如何全面拓展开来，文段首句即给出了对策，“必须将海外华人族群文化的现状考虑在内”，接下来正反两方面的内容进行展开论述。都在论述汉语国际推广活动必须将海外华人族群文化的现状考虑在内。也就是汉语国际推广活动的前提之一是支持海外华人构建自己的族群文化。因此，答案为 D

54. 【答案】C。文中语义为体现费用高，居高不下形容某种情况保持在较高的水平或者状态，没有下降的趋势，符合语境，因此选择 C 项。

55. 【答案】B。顿号连接两个意义相近的词语，空格处所填之词应和“扬短避长”所表达的意思相近。“扬短避长”在这里有舍本逐末，强迫自己做自己不擅长的事情的意思，选项中 B 项的“削足适履”最为接近。“削足适履”比喻不合理地迁就凑合。因此，本题答案为 B 选项。

56. 【答案】D。先看第一空，“政策”是国家或者政党为了实现一定历史时期的路线和任务而制定的国家机关或者政党组织的行动准则。“国家助学贷款”与“政策”搭配不当，排除 B 项。再看第二空，“国家助学贷款”不能“体现”贫困家庭学生享受平等教育，排除 C 项；“国家助学贷款”是贫困家庭学生享受平等教育的“保障”而不能是“条件”，排除 A 项。故本题答案选 D。

57. 【答案】C。第一处，见仁见智：比喻因个体差异，对事物就会有不同的看法，毋庸置疑：事实明显或理由充分，不必怀疑，根本就没有怀疑的余地，显而易见：形容事情或道理很明显，极容易看清楚，文中语义为需要职业导演这一观点明确，排除见仁见智。第二处，锦上添花：比喻好上加好，美上添美，登堂入室：比喻学问或技能从浅到深，达到很高的水平，精益求精：好了还求更好，雪中送炭：比喻在别人急需时给以物质上或精神上的帮助，文中非职业导演作为副体，其作用使用锦上添花表示更恰当。

58. 【答案】C。第一处，对市民修饰，川流不息、络绎不绝均有形容行人连续不断语义，排除源源不断、连绵不断。第二处，需要填入动作，延续符合语境，排除继续。

59. 【答案】B。先看第一空，根据“丰富多彩的民俗文化”可知，民族文化再用“丰富多彩”来修饰略显重复，排除 A 项。再看第二空，“脍炙人口”比喻好的诗文为众人所称美；“喜闻乐见”形容很受欢迎；“喜闻乐道”指一些好的消息，别人知道了，还愿意宣传；“津津乐道”形容很有兴趣地说个不停。结合语境及成语含义可知应选择表达受群众欢迎的娱乐形式的成语，故选择“喜闻乐见”，锁定答案为 B。再验证第三个空符合文意。故答案为 B。

60. 【答案】C。第一空可排除 A、D 项，“必不可少”强调不可或缺、至关重要，该词一般不形容责任。“不容置疑”强调论证严密，事情真实，无须质疑。该词与文意无关。第二空中，防范理财陷阱与打造金融机构品牌形象，无逻辑关系。只能说，该行为能对其品牌起到一定的提升作用。“不可推卸”用于强调责任的不可推脱，也符合语境。本题选 C

61. 【答案】B。本题可从第二空入手，文意指导游往往会尽量让游客无法接触普通民众，但现在一些非政府组织正在尝试改变这一局面。“企图”一般用作贬义，与文中“可喜的是”感情色彩不符，排除 A 项。“考虑”仅强调有意识，文中明显是指已经开始有行动了，该词停留在理念层面，排除 D 项。B、C 可做比较，“试图”指尝试，指开始去做。而“努力”强调尽力去做，强调程度。文段仅仅谈及，非政府组织有了这样的行为，但对行为本身的程度如何，并未论述。B 项符合。

62. 【答案】D。本题主要从第一空入手，该空考察动宾搭配，“消除歧视”为固定搭配，而“消灭”搭配的词语如“敌人”、“害虫”等敌对人或者事物。“解除”一般指去除某种状态或者从某种情绪之中退出。该词搭配如负担、武装、后顾之忧。“破除”指 对不符合客观规律的事物给以破坏和铲除掉，如“封建思想”。而第二空形容今时不同往日，“截然不同”形容两者完全不一样，也符合语境。D 项符合。“天差地别”形容差距大，“泾渭分明”形容是非分明或者界限清楚。“相去甚远”形容存在很大差距或差距。

63. 【答案】D。第一空可排除 C 项，“尖刻”一词指说话尖酸，待人冷酷、苛求。显然与“母鸡下蛋”这个比喻，无逻辑关系可言。第二空，可首先排除 B 项，“主观”强调带有一定的个人色彩，文中观点的主观性并未体现。A、D 可通过提示语境最后一句话入手“这个观点不但是……而且成为……套路”，该句话证明这句话的观点，在很多领域都是适用的，“流行”正符合该意。“主流”强调事物发展的主要或本质方面，文段不是在强调它的重要性，而是在强调该观点的通俗性、普遍性。D 项符合。

64. 【答案】C。文段首先提出网络成瘾的相关因素，接着为解决这一问题，提出体育锻炼的好处，具体即对人格的培养和心理健康有重要的作用。可提炼出关键性词语，一个是“网络成瘾”，一个是“体育锻炼”，对文段的主旨概括最准确的即是 C 项“体育锻炼对治疗网络成瘾的价值”。因此，本题答案为 C 选项。

65. 【答案】B。本题文段结构比较简单，就是由一个转折词“但”引导前后两句，第一句认为医疗系统有责任，转折之后则认为医疗系统不是全部原因，不能只把责任推卸给医者。根据主题句对应四个选项，A 项内容与文段相反，C 项偏离主题句，没有体现作者的立场。对比 B 和 D 项，这两项都体现了不能把责任都推给医者，但是 D 项“应归结于医疗系统本身”说法错误，文中认为不能完全归结于医生或医疗系统本身，还有诸如执法方面、国民意识方面的问题。故本题答案为 B。

66. 【答案】A。根据材料“2012 年第三季度全国 100 个城市的公共就业服务机构市场中，用人单位通过公共就业服务机构招聘各类人员约 643.3 万人，进入市场的求职者约 610 万人。上年同期这 100 个城市中，用人单位通过公共就业服务机构招聘各类人员约 577.9 万人。”2012 年第三季度进入市场的求职者约为 610 万人，高于 2012 年同期招聘总人数。因此，本题答案为 A 选项。

67. 【答案】C。根据材料“用人单位通过公共就业服务机构招聘各类人员约 643.3 万人，进入市场的求职者约 610 万人，……失业人员所占比重为 48．8%，其中，新成长失业青年占 24.2%（在新成长失业青年中应届高校毕业生占 51.4%）”。所求人数=643.3×24.2%×51.4%≈610×12.5%=76.25 万人。因此，本题答案为 C 选项。

68. 【答案】D。根据表格中数据，第三产业需求岗位数超过第二产业 2 倍的城市共有：天津、上海、重庆、石家庄、郑州、武汉 6 个。因此，本题答案为 D 选项。

69. 【答案】A。根据表格中数据，读数比较可知推销展销人员在六个城市中排在前三位。因此，本题答案为 A 选项。

70. 【答案】B。根据材料"2012 年第三季度全国 100 个城市的公共就业服务机构市场中，用人单位通过公共就业服务机构招聘各类人员约 643.3 万人，进入市场的求职者约 610 万人，2012 年第三季度，在所有求职人员中，外来务工人员的比重为 41%，外来务工人员由本市农村人员和外埠人员组成，其中本市农村人员为 95．2 万人。"可以先根据外来务工人员的比重计算出外来务工人员的人数为 610×41%≈240 万人，故其中外埠人员所占比重约为 (240-95.2)/240≈60%，B 选项正确。

71. 【答案】C。根据表格中数据，采用直除法比较大小：只有 3 月直除首位商 2，其余三个月首位均商 3，故 3 月平均每场电影观众人数最少。因此，本题答案为 C 选项。

72. 【答案】B。根据表格中数据：2013 年第一季度，该市电影院线票房总收入为 1.47+1.54+1.34=4.35 亿元，总共放映场次为 10.91+9.79+11.07=31.77 万场，直除两位为 13。因此，本题答案为 B 选项。

73. 【答案】A。2013 年 1~4 月，该市电影院线票房收入同比增量依次为 0.19、0.35、0.51、0.15。因此，本题答案为 A 选项。

74. 【答案】B。根据表格中数据，只有 1 月和 4 月直除首位商 1，即大于 10 万人。因此，本题答案为 B 选项。

75. 【答案】D。2013 年 4 月电影播放场次环比增长率非常小（从 11.07 增长到 11.13），而同比增长率（11.13-8．87）÷8.87>20%，D 选项正确。

76. 【答案】B。直接读图，2011 年前十一个月，规模以上工业增加值同比增长 30.74%-11.64%=19.10%。

77. 【答案】A。2010 年前十一个月，该省规模以上工业增加值为：

$$\frac{896.31}{25.32\% \times (1+19.1\%)} \approx 2972$$

。

78. 【答案】C。根据饼形图数据直接计算：$\frac{319.31}{152.34+125.23+109.54} \approx 84\% \approx$ 5：6。

79. 【答案】B。按照题干要求，保持增速不变，则 2012 年前十一个月相比 2011 年前十一个月的增长量为：$896.31 \times 30.74 \approx 275$，2011 年前十一个月相比 2010 年前十一个月的增长量为：$\frac{896.31 \times 30.74\%}{1+30.74\%} \approx \frac{896.31}{4} = 224$，则题干所求为：275+224=499，B 项最为接近。

80. 【答案】D。A 项，生物医药与医疗领域所占比重为 $\frac{152}{896} > \frac{1}{6}$，该项正确。B 项：光机电一体化领域与新材料领域增加值之和大约是全省高新技术产业增加值的

$\frac{319+125}{896}=\frac{444}{896}\approx\frac{1}{2}$，该项正确。C 项：航空航天领域增加值占全省高新技术产业增加值的比重为 $\frac{190}{896}<\frac{1}{3}$，该项正确。D 项：二者之和占全省高新技术产业增加值的 $\frac{152+110}{896}=\frac{262}{895}>\frac{1}{4}$，该项错误。

第三部分 综合知识

一、单项选择题

81. 【答案】B。完全竞争厂商按照市场价格出售商品，题目中给出 AC=6，因此有 P>AC，所以完全竞争厂商按照市场价格出售商品能够获得超额利润的。

82. 【答案】C。政府购买性支出的增加属于宽松的财政政策，将使 IS 向右移动，从而增加国民收入，提高利率；增加社会总需求会改善社会生产状况，所需生产资料增加。综上，本题应选 C。

83. 【答案】A。与一般的供给曲线不同，劳动供给曲线具有一个鲜明的特点，即它具有一段“向后弯曲”的部分。当工资较低时，随着工资的上升，消费者为较高的工资吸引将减少闲暇，增加劳动供给量。在这个阶段，劳动供给曲线向右上方倾斜。

84. 【答案】A。利率取决于货币供给与需求，央行只能调整货币供给，不能调整货币需求，所以只能调整供给以影响利率的变化。所以本题选 A。

85. 【答案】B。A 选项中，货币资金融通功能是指为资金不足方提供筹资机会，为资金富余方提供投资机会；C 选项中，资源配置功能是指促使货币资金流向最有发展潜力、能为投资者带来最大利益的地区、部门和企业；D 选项中，经济调节功能是指借助货币的供应量的变化、货币的流动和配置影响经济等。因此，本题选 B。

86. 【答案】B。根据贴息和实际贴现金额的计算公式，贴息（贴现利息）＝票据面额×年贴现率）×（未到期天数／360）＝2000×5%×（180／360）)＝50 元；实际贴现金额=票据面额－贴现利息=2000-50=1950 元。所以本题选 B。

87. 【答案】A。存款准备金政策指中央银行在法律赋予的权力范围内，规定或调整商业银行交存中央银行的存款准备金比率，以控制商业银行的信用创造能力，改变货币乘数，间接控制货币供应量的政策。法定存款准备金率虽然是很微小的调整，但也会对商业银行的超额存款准备金及货币乘数造成很大的影响，因此是一剂“猛药”，不宜经常使用。所以，本题选 A。

88. 【答案】B。国际收支包含经常账户、资本和金融账户、错误和遗漏账户。其中经常项目是国际收支中最基本、最主要的项目。经常账户包括货物、服务、收入和经常转移。资本账

户包括资本转移和非生产、非金融资产交易。金融账户包括直接投资证券投资其他投资储备资产。错误和遗漏为了平衡国际收支平衡表而人为设立的平衡账户。因此选项 B 错误。

89. 【答案】D。定期存款是指一次性存入到期一次性支取的存款。存期内遇有利率调整，仍按存单开户日挂牌公告的相应定期存款利率计息。所以本题选 D。

90. 【答案】B。本题考查对组织结构优缺点的掌握。根据题干可知，这种组织结构需要为各个项目组织不同专长的人才，是矩阵式组织结构的特点。组织结构的优点在于提高人员的利用率和工作积极性。但主要局限为容易造成多头领导、双重指挥。所以正确答案为 B。

91. 【答案】D。本题考查激励理论的内容。A 选项马斯洛需求理论提出了五个层次，提出只有低层次需求满足，才会有高层次的需求；B 选项斯金纳的强化理论提出了正强化、负强化、惩罚、忽视四种类型。C 选项双因素理论包括保健因素和激励因素两种。D 选项亚当斯的公平理论主要观点在于，当一个人做出了成绩并取得报酬后，不仅关注自己报酬的绝对量，还关注相对量，看自己所得的报酬是否合理；因此管理者在激励过程中，要注重公平评价绩效。所以本题选 D。

92. 【答案】B。A 福利蒙特·卡斯特是系统管理思想的代表人物。C 切斯特·巴纳德是中期组织理论的代表人物，提出了权威接受论。D 马斯洛是需求层次理论的提出者。

93. 【答案】B。公允价值变动损益＝10500－2000×5＝500（万元）。

94. 【答案】A。选项 A，企业购买的准备随时出售的债券属于交易性金融资产。

95. 【答案】D。长期股权投资的初始投资成本为 5 050（5 000＋50）万元，小于投资时应享有被投资单位可辨认净资产的公允价值份额 6 000（20 000×30%）万元，应当以 6 000 万元作为长期股权投资的入账价值，差额 950 万元记入营业外收入。

二、多项选择题

96. 【答案】BD。本题考查的是供给理论。满足供给的条件包括两方面，即厂商有商品可以出售且厂商愿意出售。

97. 【答案】ABD。本题考查的是市场均衡以及应用。供需关系导致商品价格上涨或者下跌。CE 会使旅行车价格下降。

98. 【答案】BDE。本题考查的是序数效用论。对这位消费者而言，油条和豆浆对他来讲属于完全互补品，即这两种消费品必须按固定比例来消费才能使他得到效用。完全互补品的无差异曲线是直角弯曲的，且是无差异曲线的特例。

99. 【答案】ACD。本题考查的是完全竞争市场。完全竞争市场上的产品是无差异的。

100. 【答案】BCD。本题考查的是不完全竞争市场。完全垄断的产生的原因包括控制了生产资源、获得了专营权、掌握了某种专有技术等。控制了劳动力不属于完全垄断产生的原因。

101. 【答案】CE。本题考查的是宏观经济学的研究对象和目标。宏观经济学的研究范围主要是国民经济总过程为研究对象。

102. 【答案】ABC。本题考查的是国民收入的基本公式。消费、投资和政府购买是国民收入的组成部分，它们的增加会引起国民收入的增加。储蓄增加会引起消费减少，因此国民收入也会减少。

103. 【答案】AC。本题考查的是通货膨胀。通货膨胀是指纸币的发行量超过流通中所需要的数量，从而引起纸币贬值、物价上涨的经济现象。其实质是社会总需求大于社会总供给。通货膨胀最直接的表现是纸币贬值，物价上涨，购买力降低。

104. 【答案】BCE。信用货币也叫不兑现的纸币，是以信用为保证，通过一定信用程序发行的，充当流通手段与支付手段的货币形态，是货币的现代形态。信用货币的有以下特征：1.信用货币是一种价值符号，完全脱离黄金。2.信用货币是债务货币。3.信用货币具有强制性，由法律规定其法定货币地位；国家、银行可以通过发行货币强制社会向其提供信用。4.信用货币的管理货币性质—国家可以通过对银行体系的控制来控制和管理信用货币。在信用货币制度下，不需要金银储备保证货币的可兑换性，所以不选 AD。

105. 【答案】ABC。货币量层次划分，即是把流通中的货币量，主要按照其流动性（划分的依据）的大小进行相关排列，分成若干层次并用符号代表的一种方法。因此，货币层次的划分与支付手段和流通手段的职能的发挥没有关系。所以，选项 D 错误。

106. 【答案】ACD。消费信用指为消费者提供的、用于满足其消费需求的一种信用形式。B 属于商业信用。商业信用是指工商企业之间相互提供的、与商品交易直接相联系的信用形式。它包括企业之间以赊销、分期付款等形式提供的信用以及以预付定金等形式提供的信用。二者主体不同，所以选本题选 B。

107. 【答案】ABCD。影响利率的因素包括、物价水平，借贷资本的供求，平均利润率水平，国际利率水平，社会再生产状况，国家经济政策。所以选项 E 错误。

108. 【答案】ABCDE。期权价值的决定因素主要有执行价格、期权期限、期权代表资产的风险度和风险市场利率等。因此 ABCDE 都正确。

109. 【答案】ABCE。在证券回购协议中，作为标的物的主要是国库券、政府债券或其他有担保债券，也可以是商业票据、大额可转让定期存单等其他货币市场工具。所以本题选 ABCE。

110. 【答案】BC。按照金融工具的交易程序不同，金融市场可划分为发行市场和流通市场。发行市场又被称为初级市场、一级市场；流通市场又被称为次级市场、二级市场。所以本题选 BC。

111. 【答案】ABCDE。短期资金市场是指以短期金融工具为媒介而进行的一年期以内的资金交易。包括同业拆借市场、回购协议市场、短期债券市场、票据市场和短期资金借贷市场。因此，本题选 ABCDE。

112. 【答案】ABC。非银行金融机构，包括经银监会批准设立的信托公司、金融资产管理公司、企业集团财务公司、金融租赁公司、汽车金融公司、货币经纪公司、境外非银行金融机构驻华代表处等机构。故本题正确答案 ABC。

113. 【答案】ABCE。银监会统一监管商业银行、城市信用合作社、农村信用合作社、政策性银行等银行业金融机构，以及金融资产管理公司、信托投资公司、财务公司、金融租赁公司和由中国银监会批准设立的其他金融机构。证券公司由中国证券业监督管理委员会监管，所以本题选 ABCE。

114. 【答案】BCD。中央银行的负债业务包括货币发行业务、存款业务和对外负债业务。选项 A（外汇）和 E（国际储备）属于央行的资产业务。所以本题选 BCD。

115. 【答案】BD。商业银行的设立依照《商业银行法》和《公司法》设立；我国的银行属于

总分行制，分支机构是独立法人，所以独立承担民事责任；商业银行已经或者可能发生信用危机，严重影响存款人的利益时，商业银行可以被接管，被合并或者被依法宣告破产。所以本题选 BD。

116. 【答案】ACD。手机银行从服务渠道、接入条件、服务方式、接入费用、申办和使用等方面均有别于电话银行。仅仅使用手机拨打电话银行的话，还是在使用电话银行服务，故 B 选项的说法错误。电话银行业务是银行通过电话自动语音及人工服务应答（客户服务中心）方式为客户提供的银行服务。电话银行服务功能包括：各类账户之间的转账、代收代付、各类个人账户资料的查询、个人实盘外汇买卖等。手机银行是银行利用移动电话技术为客户提供的金融服务。电子银行渠道主要包括：网上银行、电话银行 /客户服务中心、手机银行、自助终端。所以本题选 ACD。

117. 【答案】ABCD。商业银行的现金资产是流动性最强的资产，包括库存现金、存款准备金、同业存款和托收中的现金。所以本题选 ABCD。

118. 【答案】BCD。贷款资产风险控制的主要措施有：降低信用贷款的比重，提高担保抵押贷款的比重；严格贷款审批制度，控制信贷风险；全面推行贷款五级分类管理。所以本题选 BCD。

119. 【答案】ABCD。中央银行对金融机构的信用进行直接控制时通常采用信用配额、规定商行流动性比率、直接干预和规定存贷款利率最高限等手段。所以 ABCD 都正确。

120. 【答案】ABC。货币政策的操作目标包括基础货币、存款准备金和短期利率。所以本题选 ABC。

121. 【答案】ABC。在固定汇率制下，国内物价上涨，则出口下降，在进口不变的情况下，国际收支出现逆差，本国投资者不愿持有本国货币，因此国内资本可能向外国流出。所以本题选 ABC。

122. 【答案】AD。本题考查金融市场风险的概念理解。金融市场风险又称系统风险，也称不可分散风险。是指由于某种因素的影响和变化，导致股市上所有股票价格的下跌，从而给股票持有人带来损失的可能性。系统风险的诱因发生在企业外部，上市公司本身无法控制它，其带来的影响面一般都比较大。B 为声誉风险，C 为信用风险。因此本题选 AD。

123. 【答案】ABE。从《巴塞尔协议》制定的历史背景可以看出，《巴塞尔协议》是通过对三大支柱的规定：一是最低资本要求；二是监管当局对资本充足率的监督检查；三是银行业必须满足的信息披露要求达到对银行业进行有效监管的最终目的。使银行业能够各主体间平等竞争，合法稳健运行。所以本题选 ABE。

124. 【答案】ABC。本题考查目标管理实施的三个实施阶段。具体有三个：（1）目标的设置；（2）实施目标过程的管理；（3）总结和评估。D 选项确定适当时间为计划工作的步骤之一。本题选 ABC。

125. 【答案】ABD。本题考查对领导权变理论的掌握。领导权变理论提出，影响领导形态有效性的环境因素主要有三个：（1）职位权力；（2）领导者和下级的关系；（3）任务结构。C 选项，领导生命周期理论主要提出了领导风格随着员工成熟度进行调整。所以此题选 ABD。

126. 【答案】AC。本题考查对梅奥的人际关系学说的掌握。梅奥的人际关系学说对人的假设从经济人假设转变为社会人假设。社会人的主要内容是：（1）交往需要是人们行为的主

要动机，（2）工人和工人之间的关系会形成影响力，比管理部门所采取的管理措施和奖励影响更大；（3）专业分工和机械化的结果会使人们失去工作动力；（4）管理人员应当适当满足职工归属、交往和友谊的需要。因此管理人员应当更多注意对人的体贴关心和爱护。B 选项是经纪人假设的内容。D 选项是复杂人假设的内容。本题选 AC。

127. 【答案】ABC。本题考查组织设计原则的内容。组织设计原则主要包括层级原则、管理跨度原则、统一指挥原则、责权一致原则、适当授权原则、经济原则、分工与协作原则、执行与监督分离原则、精简与效率原则。D 选项限定原则属于计划工作的原则。所以本题答案为 ABC。

128. 【答案】ACD。本题考察沟通的主观障碍和客观障碍的形式。主观障碍是由于人的自身条件所限所导致的沟通障碍，包括传送者表达模糊、形式不当等。社会文化背景、种族、空间距离等是客观障碍的表现形式。因此答案为 ACD 选项。

129. 【答案】AB。选项 A，管理费用的金额＝30＋40＋30＋30＝130（万元）；选项 B，无形资产达到预定用途的确认成本＝100＋200＝300（万元）；选项 C，影响 2016 年管理费用的金额＝130＋无形资产 2016 年摊销额 2.5（300/10×1/12）＝132.5（万元）；选项 D，2016 年末无形资产的账面价值＝300－2.5＝297.5（万元）。

130. 【答案】ABC。存货盘亏，对于应由保险公司和过失人的赔款，记入“其他应收款”科目。

131. 【答案】ABC。企业接受捐赠的无形资产，计入当期损益，不影响资本公积。

132. 【答案】AC。本题考核可供出售金融资产的持有。选项 B，持有至到期投资的面值和票面利率确定的利息通过“应收利息”科目核算；选项 D，可供出售金融资产取得时发生的交易费用应计入初始入账金额。

133. 【答案】BCD。选项 A，计入短期借款，不通过其他应付款核算，即：

借：应付票据

　　贷：短期借款

134. 【答案】BCD。选项 A，未使用的厂房仍然需要计提折旧；选项 B，单独计价入账的土地不计提折旧；选项 C，经营租入的机器设备由出租方计提折旧；选项 D 已经提足折旧仍继续使用的固定资产，不计提折旧。

135. 【答案】ABCD。现金流量表中所指的现金包括企业库存现金以及可以随时用于支付的存款，包括库存现金、银行存款和其他货币资金等。其中其他货币资金主要包括：银行汇票存款、银行本票存款、信用卡存款、信用证保证金存款、存出投资款和外埠存款等。